0の学習　かぞえよう

おうちのかたへ

数が減っていって、何もなくなった状態のことも「0」で表すことを教えてあげてください。

がつ　にち　なまえ

がんばりシール

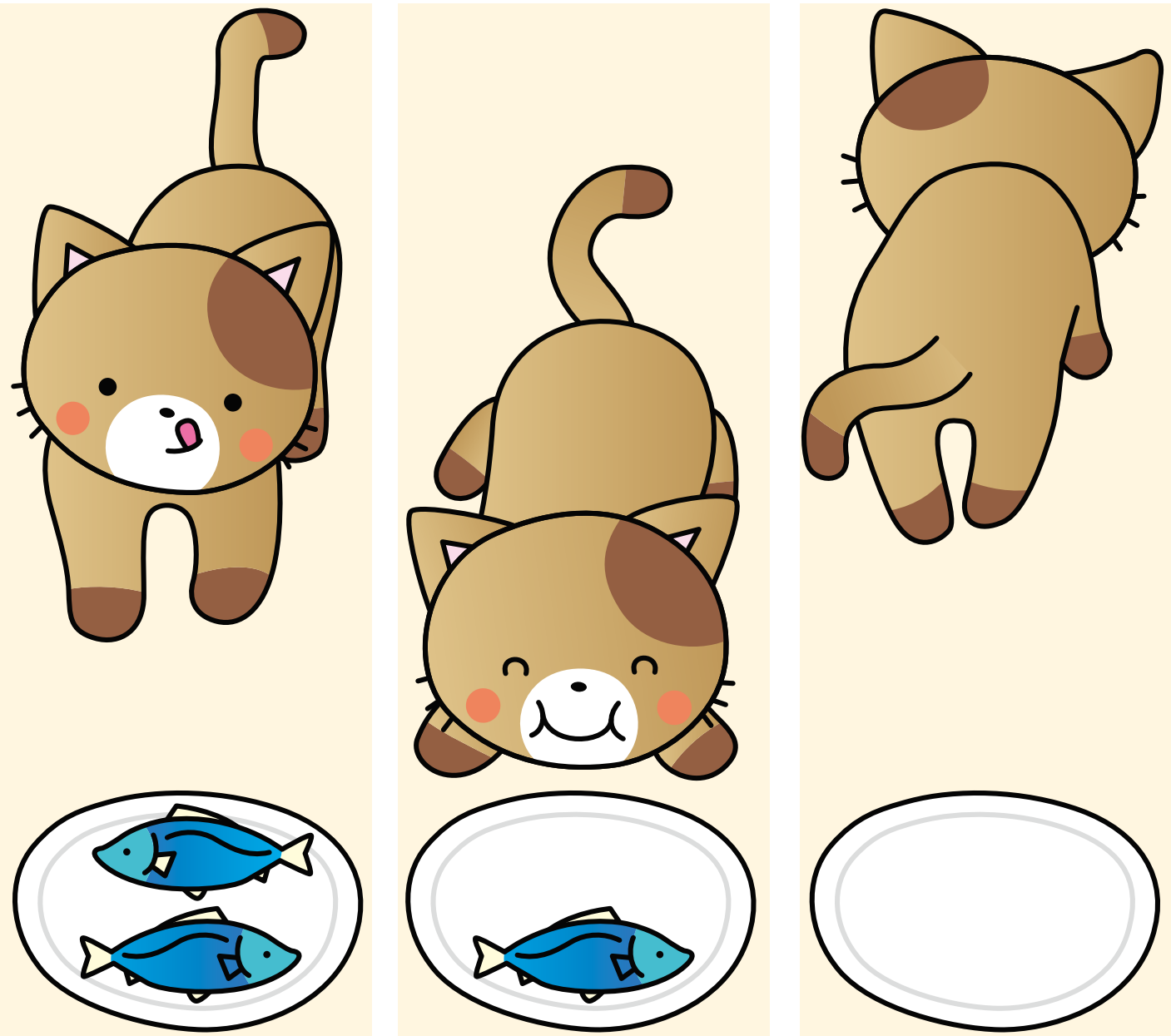

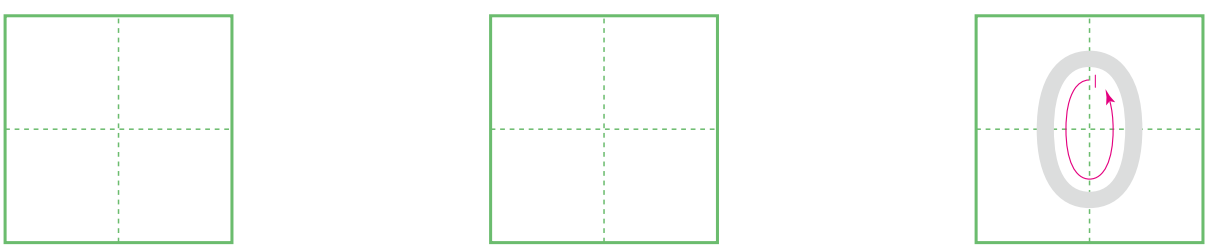

おさらに　のこって　いる　さかなの　かずを、

□に　すうじで　かきましょう。

なぞりましょう。

数と数字　かずに　あう　すうじは　どれ

おうちのかたへ

27～34ページは、100までの数をかぞえて、数字と対応させるおけいこです。30ページまでは、「ちょうど何十」の数をかぞえます。

がつ　にち　なまえ

がんばりシール

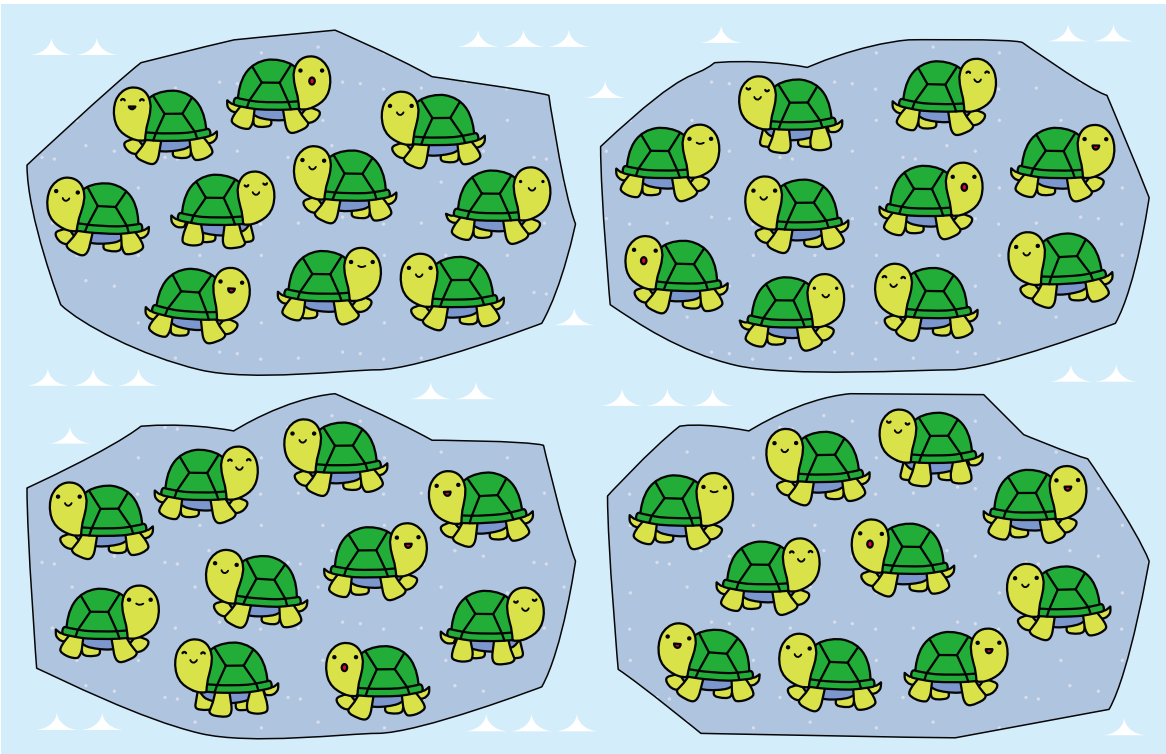

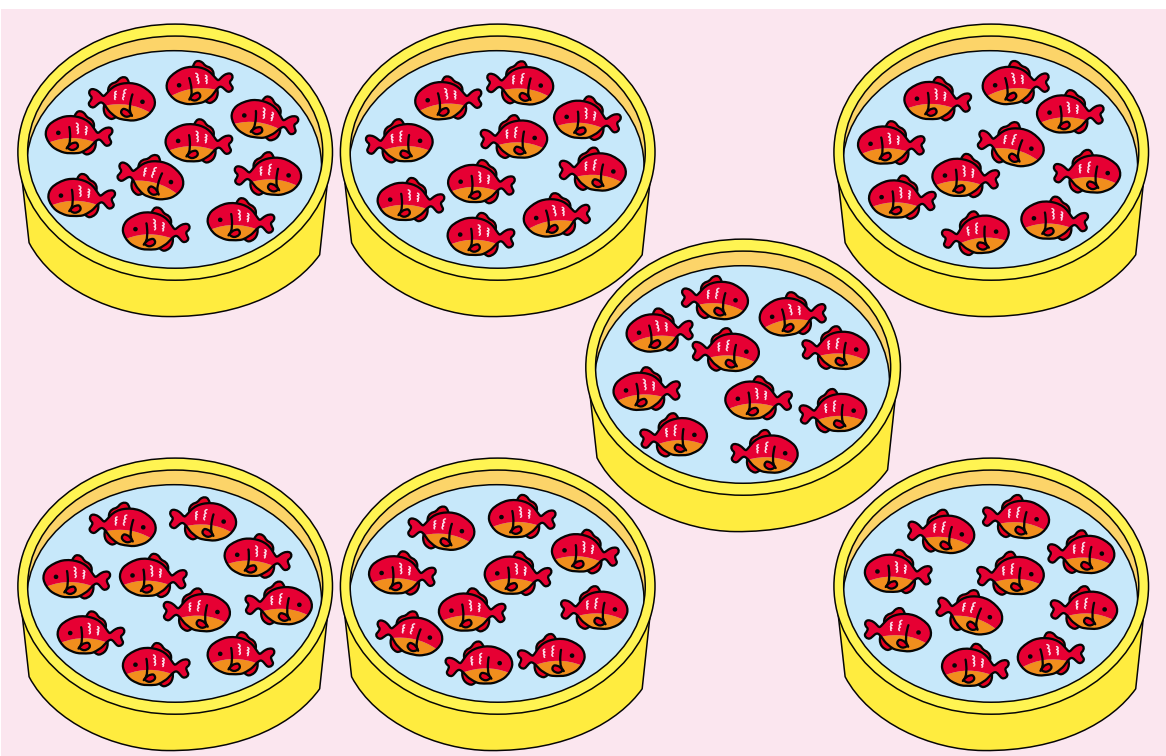

かずを　かぞえましょう。

かずに　あう　すうじを、◯で　かこみましょう。

30

40

50

50

60

70

お金　いくら　あるかな

おうちのかたへ

ここでは、十円玉と一円玉が混ざっています。お金のかぞえ方は、日常生活の中で実物のお金を使いながらおけいこするとよいでしょう。

がつ　にち　なまえ

がんばりシール

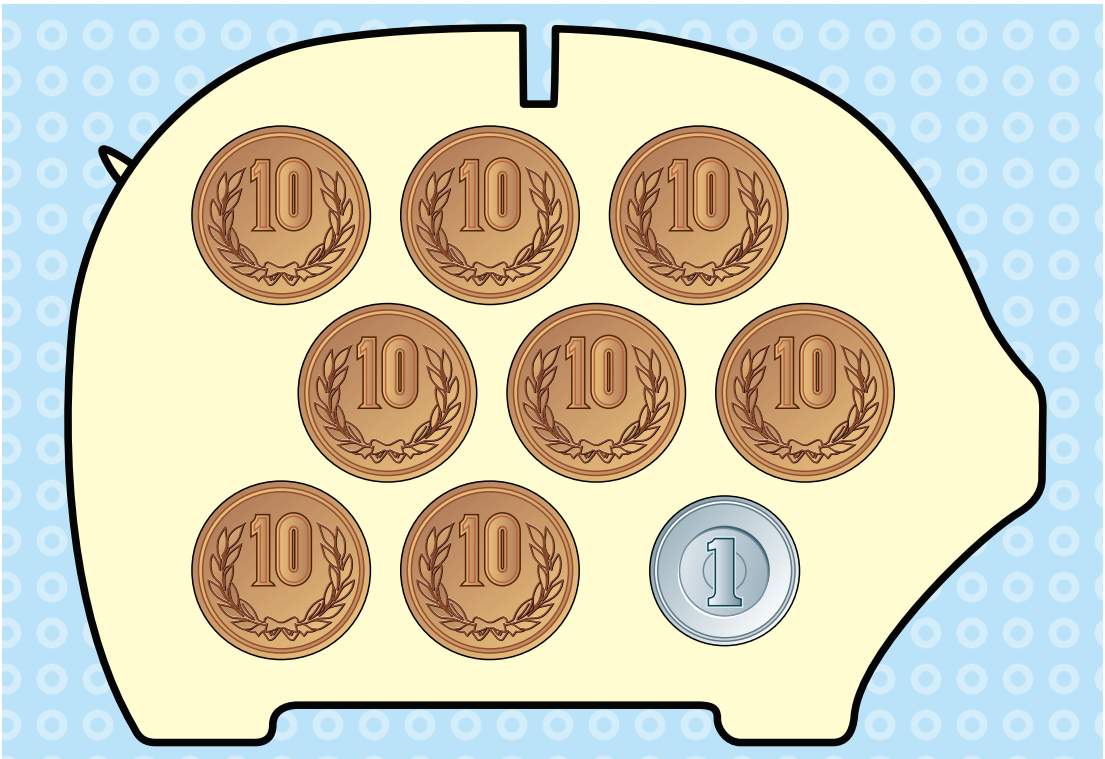

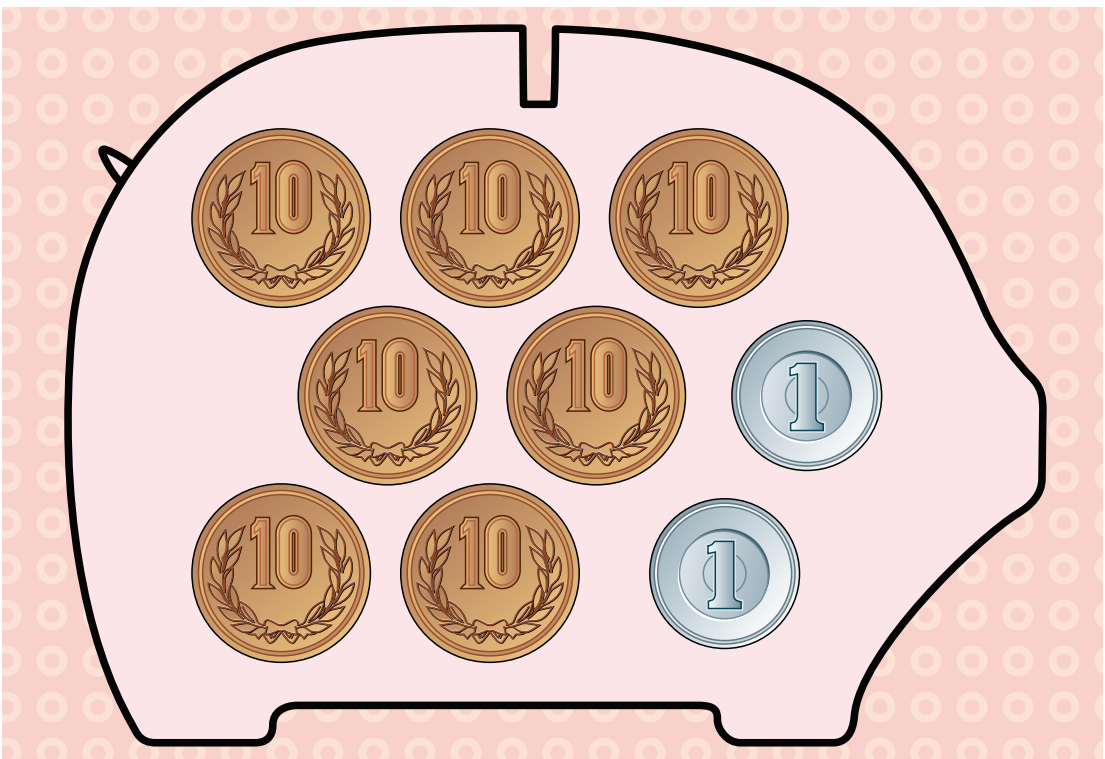

おかねは　いくら　あるでしょう。

あう　すうじを　◯で　かこみましょう。

80 えん

81 えん

90 えん

70 えん

72 えん

90 えん

数の大小比較

おおきい　すうじは　どちら

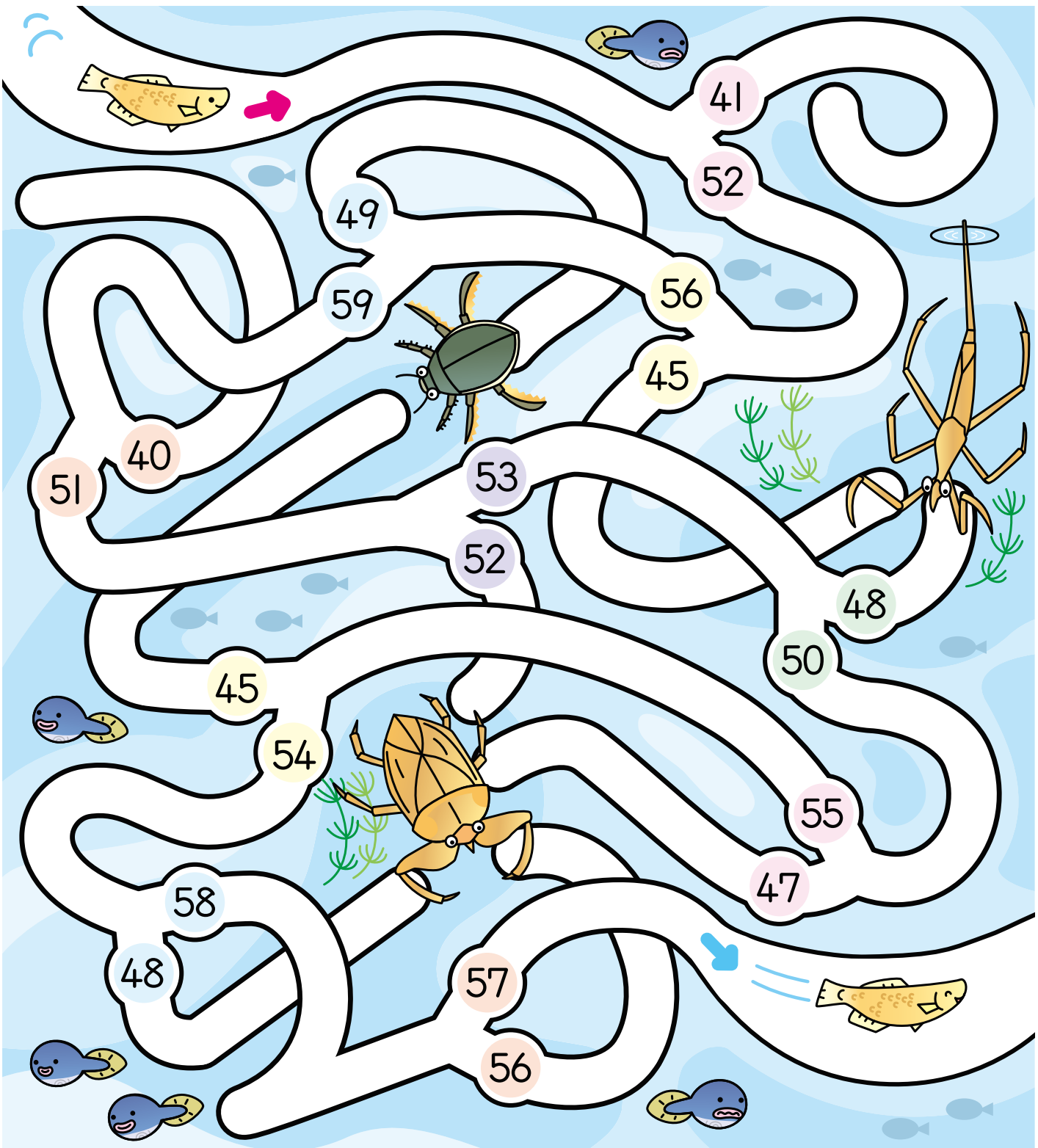

がつ　にち　なまえ

がんばりシール

すうじの　おおきい　ほうの　みちを　とおって、

➡から　➡まで　すすみましょう。

数の構成　10が　いくつと　1が　いくつ

おうちのかたへ

71～74ページは、10以上の数を「10がいくつと1がいくつ」と考えて、かぞえるおけいこです。位取りの基礎になります。

がつ　にち　なまえ

がんばりシール

たまごは　ぜんぶで　なんこでしょう。

□に　すうじを　かきましょう。

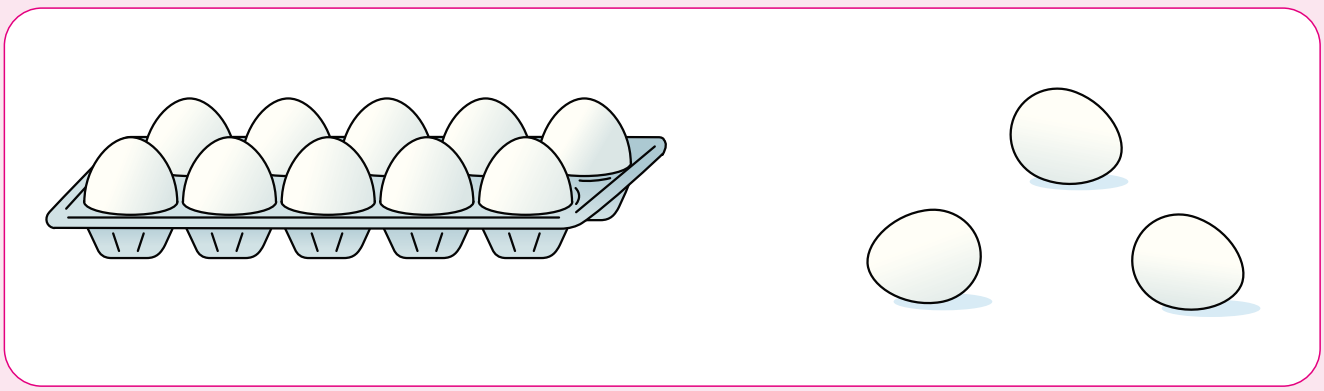

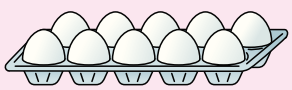

10が　1つと、1が　3つ　ぜんぶで　□こ

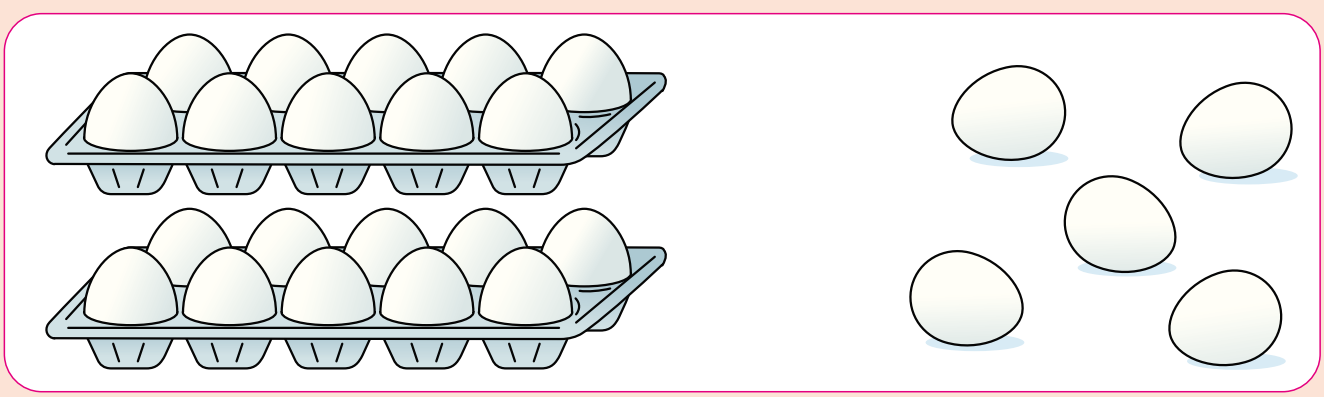

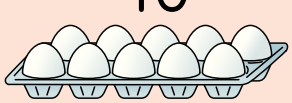

10が　2つと、1が　5つ　ぜんぶで　□こ